Haryana Staff Selection Commission

Notations :

1.Options shown in green color and with ✔ icon are correct.

2.Options shown in red color and with ✖ icon are incorrect.

Subject Name:	CAT 5 Junior Scale Stenographer Hindi CBT Exam
Total Marks:	200
Display Marks:	Yes
Calculator:	None
Magnifying Glass Required?:	No
Ruler Required?:	No
Eraser Required?:	No
Scratch Pad Required?:	No
Rough Sketch/Notepad Required?:	No
Protractor Required?:	No

CAT 5 Junior Scale Stenographer Hindi CBT Exam

Group Marks:	200

CAT 5 Junior Scale Stenographer Hindi CBT Exam

Section Marks:	200
Display Number Panel:	Yes
Group All Questions:	No

Question Number : 1 Question Id : 260269401 Display Question Number : Yes Single Line Question Option : No Option Orientation : Vertical

Sarriska of the epic Mahabharat has been identified with:

Options :

1. ✔ Sirsa

2. ✖ Sariska

3. ✖ Sonipat

4. ✖ Suraj Kund

Question Number : 1 Question Id : 260269401 Display Question Number : Yes Single Line Question Option : No Option Orientation : Vertical

महाकाव्य महाभारत में सरिस्का की पहचान निम्न के साथ की गई है:

Options :

1. ✔ सिरसा

2. ✖ सरिस्का

3. ✖ सोनीपत

4. ✖ सूरजकुंड

Question Number : 2 Question Id : 260269402 Display Question Number : Yes Single Line Question Option : No Option Orientation : Vertical

According to Bana, Pushyabhuti was the king of:

Options :

1. ✖ Madra Janapada

2. ✖ Matsya Janapada

3. ✔ Shri Kantha Janapada

4. ✖ Trigarta Janapada

Question Number : 2 Question Id : 260269402 Display Question Number : Yes Single Line Question Option : No Option Orientation : Vertical

बाण के अनुसार, पुष्यभूति कहां का राजा था?

Options :

1. ✖ मद्रा जनपद

2. ✖ मत्स्य जनपद

3. ✔ श्री कंठ जनपद

4. ✖ त्रिगर्ता जनपद

Question Number : 3 Question Id : 260269403 Display Question Number : Yes Single Line Question Option : No Option Orientation : Vertical

Which of the following inscriptions expressly mentions that the Yaudheyas had submitted to the Gupta power?

Options :

1. ✖ Eran Stone Inscription of Samudra Gupta

2. ✖ Mandsaur pillar inscription of Yashodharman

3. ✔ Prayaga prashasti of Samudragupta

4. ✖ Sanchi Inscription of Samudragupta II

Question Number : 3 Question Id : 260269403 Display Question Number : Yes Single Line Question Option : No Option Orientation : Vertical

निम्नलिखित में से कौन सा शिलालेख स्पष्ट रूप से उल्लेख करता है कि यौधेयों ने, गुप्त शक्ति की अधीनता स्वीकार की थी?

Options :

1. ✖ समुद्र गुप्त का ऐरण पत्थर का शिलालेख

2. ✖ यशोधरमन का मंदसौर स्तंभ शिलालेख

3. ✔ समुद्रगुप्त का प्रयाग प्रशस्ति

4. ✖ समुद्रगुप्त II का सांची शिलालेख

Question Number : 4 Question Id : 260269404 Display Question Number : Yes Single Line Question Option : No Option Orientation : Vertical

Pehowa Inscription (of A.D. 882), which records an agreement mutually entered into by certain pious traders who had met at a horse-fair in Pehowa, was issued by:

Options :

1. ✖ Mahendrapala

2. ✔ Mihir Bhoja

3. ✖ Nagabhatta II

4. ✖ Vatsaraja

Question Number : 4 Question Id : 260269404 Display Question Number : Yes Single Line Question Option : No Option Orientation : Vertical

पेहवा शिलालेख (882 ईसवी), जिसपर कुछ धार्मिक व्यापारियों द्वारा पारस्परिक रूप से दर्ज किए गए एक समझौते के रिकॉर्ड हैं, जो पेहवा में घोड़ा-मेले में मिले हैं, वह किनके द्वारा जारी किया गया था?

Options :

1. ✖ महेन्द्रपाल

2. ✔ मिहिर भोज

3. ✖ नागभट्ट II

4. ✖ वत्सराजा

Question Number : 5 Question Id : 260269405 Display Question Number : Yes Single Line Question Option : No Option Orientation : Vertical

Who among the following wrestlers was recently appointed as the Deputy Superintendent of Police (DSP) of Haryana Police?

Options :

1. ✔ Geeta Phogat

2. ✖ Babita Phogat

3. ✖ Mahavir Singh Phogat

4. ✖ Reema Phogat

Question Number : 5 Question Id : 260269405 Display Question Number : Yes Single Line Question Option : No Option Orientation : Vertical

निम्नलिखित पहलवानों में से किसको हाल ही में हरियाणा पुलिस के उप-अधीक्षक (डीएसपी) के रूप में नियुक्त किया था?

Options :

1. ✔ गीता फोगाट

2. ✖ बबिता फोगाट

3. ✖ महावीर सिंह फोगाट

4. ✖ रीमा फोगाट

Question Number : 6 Question Id : 260269406 Display Question Number : Yes Single Line Question Option : No Option Orientation : Vertical

Haryana's biggest horticulture Mandi is expected to come up in the _____ district of Haryana.

Options :

1. ✖ Mahendergarh

2. ✔ Sonipat

3. ✖ Kurukshetra

4. ✖ Faridabad

Question Number : 6 Question Id : 260269406 Display Question Number : Yes Single Line Question Option : No Option Orientation : Vertical

हरियाणा की सबसे बड़ी बागवानी मंडी का निर्माण हरियाणा के _____ जिले में होने की संभावना है।

Options :

1. ✖ महेंद्रगढ़

2. ✔ सोनीपत

3. ✖ कुरुक्षेत्र

4. ✖ फ़रीदाबाद

Question Number : 7 Question Id : 260269407 Display Question Number : Yes Single Line Question Option : No Option Orientation : Vertical

The Haryana government has signed a Memorandum of Cooperation with _____ based firm for processing and packaging of horticultural products.

Options :

1. ✔ United States of America (USA)

2. ✖ Singapore

3. ✖ Bangladesh

4. ✖ Egypt

Question Number : 7 Question Id : 260269407 Display Question Number : Yes Single Line Question Option : No Option Orientation : Vertical

हरियाणा सरकार ने बागवानी उत्पादों के प्रसंस्करण और पैकेजिंग के लिए _____ स्थित फर्म के साथ एक सहयोग समझौते पर हस्ताक्षर किए हैं।

Options :

1. ✔ यूएस (अमेरिका)

2. ✖ सिंगापुर

3. ✖ बांग्लादेश

4. ✖ मिस्र

Question Number : 8 Question Id : 260269408 Display Question Number : Yes Single Line Question Option : No Option Orientation : Vertical

As per its recently launched initiative, Haryana plans to become the country's _____ state to launch the Caterpillar Train.

Options :

1. ✖ 4th

2. ✖ 2nd

3. ✔ 1st

4. ✖ 3rd

Question Number : 8 Question Id : 260269408 Display Question Number : Yes Single Line Question Option : No Option Orientation : Vertical

हाल ही में शुरू की गई पहल के अनुसार, हरियाणा कैटरपिलर ट्रेन को शुरू करने वाला देश का _____ राज्य बनने की योजना बना रहा है।

Options :

1. ✖ चौथा

2. ✖ दूसरा

3. ✔ पहला

4. ✖ तीसरा

Question Number : 9 Question Id : 260269409 Display Question Number : Yes Single Line Question Option : No Option Orientation : Vertical

Who is the author of the novel 'Flirting with Fate'?

Options :

1. ✔ Preeti Singh

2. ✖ Ritu Menon

3. ✖ Prem Chowdhry

4. ✖ Sunita Jain

Question Number : 9 Question Id : 260269409 Display Question Number : Yes Single Line Question Option : No Option Orientation : Vertical

'फ्लर्टिंग विद फेट' नामक उपन्यास के लेखक कौन हैं?

Options :

1. ✔ प्रीति सिंह

2. ✖ रितु मेनन

3. ✖ प्रेम चौधरी

4. ✖ सुनीता जैन

Question Number : 10 Question Id : 260269410 Display Question Number : Yes Single Line Question Option : No Option Orientation : Vertical

Name the Indian feminist and publisher, who first co-founded India's first exclusively feminist publishing house 'Kali for Women' and later founded the publishing house 'Zubaan'?

Options :

1. ✔ Urvashi Butalia

2. ✖ Kishwar Desai

3. ✖ Sunita Jain

4. ✖ Neena Haridas

Question Number : 10 Question Id : 260269410 Display Question Number : Yes Single Line Question Option : No Option Orientation : Vertical

भारतीय नारीवादी और प्रकाशक का नाम बताएं जिन्होंने पहली बार भारत की पहली पूर्णत: नारीवादी प्रकाशन संस्था 'काली फॉर विमेन' की सह-स्थापना की और बाद में 'जुबान' नामक प्रकाशन संस्था की स्थापना की?

Options :

1. ✔ उर्वशी बुटालिया

2. ✖ किश्वर देसाई

3. ✖ सुनीता जैन

4. ✖ नीना हरिदास

Question Number : 11 Question Id : 260269411 Display Question Number : Yes Single Line Question Option : No Option Orientation : Vertical

The book 'Goonjte Ahsaas' has been compiled by:

Options :

1. ✖ Ujjwal Singh

2. ✔ Mukesh Gambhir

3. ✖ Radhakrishna Mishra

4. ✖ Ishwar Chandra Pandey

Question Number : 11 Question Id : 260269411 Display Question Number : Yes Single Line Question Option : No Option Orientation : Vertical

पुस्तक 'गूंजते अहसास' को इन्होंने संकलित किया है:

Options :

1. ✖ उज्जवल सिंह

2. ✔ मुकेश गंभीर

3. ✖ राधाकृष्ण मिश्र

4. ✖ ईश्वर चंद्र पांडे

Question Number : 12 Question Id : 260269412 Display Question Number : Yes Single Line Question Option : No Option Orientation : Vertical

What was the production of oilseeds in Haryana in the year 2010-11?

Options :

1. ✖ 7.95 lakh tonnes

2. ✖ 8.24 lakh tonnes

3. ✖ 8.78 lakh tonnes

4. ✔ 9.65 lakh tonnes

Question Number : 12 Question Id : 260269412 Display Question Number : Yes Single Line Question Option : No Option Orientation : Vertical

हरियाणा में तिलहन का उत्पादन साल 2010-11 में कितना था?

Options :

1. ✖ 7.95 लाख टन

2. ✖ 8.24 लाख टन

3. ✖ 8.78 लाख टन

4. ✔ 9.65 लाख टन

Question Number : 13 Question Id : 260269413 Display Question Number : Yes Single Line Question Option : No Option Orientation : Vertical

Which one of the following minerals is not found in Haryana?

Options :

1. ✖ Limestone

2. ✖ Marble

3. ✔ Iron

4. ✖ Copper

Question Number : 13 Question Id : 260269413 Display Question Number : Yes Single Line Question Option : No Option Orientation : Vertical

निम्नलिखित खनिजों में से कौन सा हरियाणा में नहीं पाया जाता है?

Options :

1. ✖ चूना

2. ✖ संगमरमर

3. ✔ लोहा

4. ✖ तांबा

Question Number : 14 Question Id : 260269414 Display Question Number : Yes Single Line Question Option : No Option Orientation : Vertical

The decennial growth-rate of Haryana according to the 2011 census is:

Options :

1. ✖ 17.4%

2. ✔ 19.9%

3. ✖ 21.3%

4. ✖ 23.5%

Question Number : 14 Question Id : 260269414 Display Question Number : Yes Single Line Question Option : No Option Orientation : Vertical

2011 की जनगणना के अनुसार हरियाणा की जनसंख्या वृद्धि दर है:

Options :

1. ✖ 17.4%

2. ✔ 19.9%

3. ✖ 21.3%

4. ✖ 23.5%

Question Number : 15 Question Id : 260269415 Display Question Number : Yes Single Line Question Option : No Option Orientation : Vertical

Mewat is now officially and unofficially known as:

Options :

1. ✖ Mawat

2. ✖ Mewar

3. ✔ Nuh

4. ✖ Merut

Question Number : 15 Question Id : 260269415 Display Question Number : Yes Single Line Question Option : No Option Orientation : Vertical

मेवात अब आधिकारिक और अनाधिकारिक रूप से किस नाम से जाना जाता है?

Options :

1. ✖ मावत

2. ✖ मेवार

3. ✔ नूह

4. ✖ मेरूत

Question Number : 16 Question Id : 260269416 Display Question Number : Yes Single Line Question Option : No Option Orientation : Vertical

Who is the Education Minister (as of September 2017) of Haryana?

Options :

1. ✖ Om Parkash Dhankar

2. ✖ Narbir Singh

3. ✔ Ram Bilas Sharma

4. ✖ Krishan Lal Panwar

Question Number : 16 Question Id : 260269416 Display Question Number : Yes Single Line Question Option : No Option Orientation : Vertical

हरियाणा के शिक्षा मंत्री (सितम्बर 2017 तक) कौन है?

Options :

1. ✖ ओम प्रकाश धनकर

2. ✖ नरबीर सिंह

3. ✔ राम बिलास शर्मा

4. ✖ कृष्ण लाल पंवार

Question Number : 17 Question Id : 260269417 Display Question Number : Yes Single Line Question Option : No Option Orientation : Vertical

Below poverty line (BPL) families, backward class (BC) and scheduled caste (SC) are eligible for the land plots in Haryana under _____ Gramin Basti Yojna.

Options :

1. ✖ Atal Bihari

2. ✖ Pradhan Mantri

3. ✖ Mukhya Mantri

4. ✔ Mahatma Gandhi

Question Number : 17 Question Id : 260269417 Display Question Number : Yes Single Line Question Option : No Option Orientation : Vertical

हरियाणा में गरीबी रेखा से नीचे (बीपीएल), पिछड़े वर्ग (बीसी) और अनुसूचित जाति (एससी) वर्ग के परिवार _____ ग्रामीण बस्ती योजना के अंतर्गत भूखंड पाने के लिए पात्र हैं।

Options :

1. ✖ अटल बिहारी

2. ✖ प्रधान मंत्री

3. ✖ मुख्य मंत्री

4. ✔ महात्मा गांधी

Question Number : 18 Question Id : 260269418 Display Question Number : Yes Single Line Question Option : No Option Orientation : Vertical

Which of the following leader led a movement called 'Nyaya Yudh' (Struggle for Justice) in Haryana in the eighties?

Options :

1. ✖ O.P. Chautala

2. ✖ Bhajan Lal

3. ✔ Devi Lal

4. ✖ Bansi Lal

Question Number : 18 Question Id : 260269418 Display Question Number : Yes Single Line Question Option : No Option Orientation : Vertical

अस्सी के दशक में, हरियाणा में किस नेता ने 'न्याय युद्ध' (स्ट्रगल फॉर जस्टिस) नामक आंदोलन का नेतृत्व किया?

Options :

1. ✖ ओ. पी. चौटाला

2. ✖ भजन लाल

3. ✔ देवी लाल

4. ✖ बंसी लाल

Question Number : 19 Question Id : 260269419 Display Question Number : Yes Single Line Question Option : No Option Orientation : Vertical

There is a special court established at _____ to try and inquire the offenses relating to environment.

Options :

1. ✔ Hisar

2. ✖ Mahendergarh

3. ✖ Jind

4. ✖ Rohtak

Question Number : 19 Question Id : 260269419 Display Question Number : Yes Single Line Question Option : No Option Orientation : Vertical

पर्यावरण से संबंधित अपराधों की जांच एवं सुनवाई के लिए _____ में एक विशेष अदालत की स्थापना की गई है।

Options :

1. ✔ हिसार

2. ✖ महेंद्रगढ़

3. ✖ जींद

4. ✖ रोहतक

Question Number : 20 Question Id : 260269420 Display Question Number : Yes Single Line Question Option : No Option Orientation : Vertical

Match the following lakes and their locations.

Lake	Location
E - Badkhal	**K** - Gurugram
F - Tilyar	**L** - Hisar
G - Damdama	**M** - Rohtak
H - Blue Bird	**N** - Faridabad

Options :

1. ✔ G-K, F-M, E-N, H-L

2. ✖ E-N, G-M, F-K, H-L

3. ✖ H-N, E-L, F-M, G-K

4. ✖ G-L, F-K, H-M, E-N

Question Number : 20 Question Id : 260269420 Display Question Number : Yes Single Line Question Option : No Option Orientation : Vertical

निम्नलिखित झीलों और उनके स्थानों का मिलान करें।

झील	स्थान
E - बड़खल	K - गुरुग्राम
F - तिल्यार	L - हिसार
G - दमदमा	M - रोहतक
H - ब्लू बर्ड	N - फरीदाबाद

Options :

1. ✔ G-K, F-M, E-N, H-L

2. ✖ E-N, G-M, F-K, H-L

3. ✖ H-N, E-L, F-M, G-K

4. ✖ G-L, F-K, H-M, E-N

Question Number : 21 Question Id : 260269421 Display Question Number : Yes Single Line Question Option : No Option Orientation : Vertical

The water of Yamuna river is NOT suitable for 3 of the 4 following uses in almost its entire length in National Capital Region (NCR). Find the odd one out.

Options :

1. ✔ Propagation of wild life and fisheries

2. ✖ Outdoor bathing (organised)

3. ✖ Drinking water source after conventional treatment and disinfection

4. ✖ Drinking water source without conventional treatment but after disinfection

Question Number : 21 Question Id : 260269421 Display Question Number : Yes Single Line Question Option : No Option Orientation : Vertical

यमुना नदी का पानी राष्ट्रीय राजधानी क्षेत्र (एनसीआर) में लगभग अपनी पूरी लंबाई में निम्नलिखित 4 में से 3 उपयोगों के लिए उपयुक्त नहीं है। असंगत की पहचान करें।

Options :

1. ✔ जंगली जीवन और मत्स्य पालन का प्रसार

2. ✖ आउटडोर स्नान (आयोजित)

3. ✖ परंपरागत उपचार और कीटाणुशोधन के बाद पीने लायक पानी का स्रोत

4. ✖ परंपरागत उपचार के बिना लेकिन कीटाणुशोधन के बाद पीने लायक पानी का स्रोत

Question Number : 22 Question Id : 260269422 Display Question Number : Yes Single Line Question Option : No Option Orientation : Vertical

The Birla Mandir was established by Jugal Kishore Birla in 1952 in:

Options :

1. ✔ Thanesar

2. ✖ Kaithal

3. ✖ Pundri

4. ✖ Sohna

Question Number : 22 Question Id : 260269422 Display Question Number : Yes Single Line Question Option : No Option Orientation : Vertical

जुगल किशोर बिड़ला द्वारा वर्ष 1952 में बिरला मंदिर का निर्माण कहां किया गया था?

Options :

1. ✔ थानेसर

2. ✖ कैथल

3. ✖ पुण्डरी

4. ✖ सोहना

Question Number : 23 Question Id : 260269423 Display Question Number : Yes Single Line Question Option : No Option Orientation : Vertical

The Teej festival is celebrated in Haryana in:

Options :

1. ✖ February-March

2. ✖ November-December

3. ✔ July-August

4. ✖ April-May

Question Number : 23 Question Id : 260269423 Display Question Number : Yes Single Line Question Option : No Option Orientation : Vertical

हरियाणा में तीज का त्यौहार कब मनाया जाता है?

Options :

1. ✖ फरवरी-मार्च

2. ✖ नवम्बर-दिसम्बर

3. ✔ जुलाई-अगस्त

4. ✖ अप्रैल-मई

Question Number : 24 Question Id : 260269424 Display Question Number : Yes Single Line Question Option : No Option Orientation : Vertical

The Gangaur Festival is celebrated in Sirsa in:

Options :

1. ✔ March-April

2. ✖ June-July

3. ✖ September-October

4. ✖ November-December

Question Number : 24 Question Id : 260269424 Display Question Number : Yes Single Line Question Option : No Option Orientation : Vertical

सिरसा में गंगौर का त्यौहार कब मनाया जाता है?

Options :

1. ✔ मार्च-अप्रैल

2. ✖ जून-जुलाई

3. ✖ सितम्बर-अक्टूबर

4. ✖ नवम्बर-दिसम्बर

Question Number : 25 Question Id : 260269425 Display Question Number : Yes Single Line Question Option : No Option Orientation : Vertical

The Manusmriti was written by:

Options :

1. ✔ Manu

2. ✖ Ved Vyas

3. ✖ Valmiki

4. ✖ Tulsidas

Question Number : 25 Question Id : 260269425 Display Question Number : Yes Single Line Question Option : No Option Orientation : Vertical

मनुस्मृति किसके द्वारा लिखी गयी थी?

Options :

1. ✔ मनु

2. ✖ वेद व्यास

3. ✖ वाल्मीकि

4. ✖ तुलसीदास

Question Number : 26 Question Id : 260269426 Display Question Number : Yes Single Line Question Option : No Option Orientation : Vertical

पूर्ण नियमानुसार 'विद्वान' शब्द लिपि को पहचानें:

A. 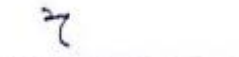

B. 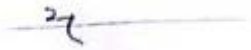

C. 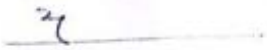

D. 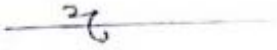

Options :

1. ✔ A

2. ✖ B

3. ✖ C

4. ✖ D

Question Number : 26 Question Id : 260269426 Display Question Number : Yes Single Line Question Option : No Option Orientation : Vertical

पूर्ण नियमानुसार 'विद्वान' शब्द लिपि को पहचानें:

A. 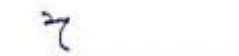

B. 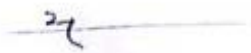

C. 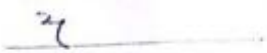

D. 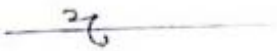

Options :

1. ✔ A

2. ✖ B

3. ✖ C

4. ✖ D

Question Number : 27 Question Id : 260269427 Display Question Number : Yes Single Line Question Option : No Option Orientation : Vertical

'क' वर्ग में 'द' किस प्रकार लिखा जाता है?

Options :

1. ✔ दाहिने से बाएँ

2. ✖ बाएँ से दाहिने

3. ✖ नीचे से ऊपर

4. ✖ ऊपर से नीचे

Question Number : 27 Question Id : 260269427 Display Question Number : Yes Single Line Question Option : No Option Orientation : Vertical

'क' वर्ग में 'द' किस प्रकार लिखा जाता है?

Options :

1. ✔ दाहिने से बाएँ

2. ✖ बाएँ से दाहिने

3. ✖ नीचे से ऊपर

4. ✖ ऊपर से नीचे

Question Number : 28 Question Id : 260269428 Display Question Number : Yes Single Line Question Option : No Option Orientation : Vertical

दी हुई मात्रा के अनुसार 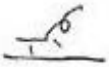 इस शब्दलिपि को पहचानें।

Options :

1. ✖ किलहल

2. ✖ कलचल

3. ✖ कालहल

4. ✔ कोलाहल

Question Number : 28 Question Id : 260269428 Display Question Number : Yes Single Line Question Option : No Option Orientation : Vertical

दी हुई मात्रा के अनुसार 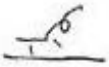 इस शब्दलिपि को पहचानें।

Options :

1. ✖ किलहल

2. ✖ कलचल

3. ✖ कालहल

4. ✔ कोलाहल

Question Number : 29 Question Id : 260269429 Display Question Number : Yes Single Line Question Option : No Option Orientation : Vertical

'त' वर्ग में 'त' को किस प्रकार लिखा जाता है?

Options :

1. ✖ दाहिने से बाएँ

2. ✖ बाएँ से दाहिने

3. ✖ नीचे से ऊपर

4. ✔ ऊपर से नीचे

Question Number : 29 Question Id : 260269429 Display Question Number : Yes Single Line Question Option : No Option Orientation : Vertical

'त' वर्ग में 'त' को किस प्रकार लिखा जाता है?

Options :

1. ✖ दाहिने से बाएँ

2. ✖ बाएँ से दाहिने

3. ✖ नीचे से ऊपर

4. ✔ ऊपर से नीचे

Question Number : 30 Question Id : 260269430 Display Question Number : Yes Single Line Question Option : No Option Orientation : Vertical

'सरकारी तौर पर' वाक्यांश को पूर्ण रूप से पहचानें:

A. 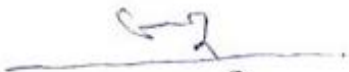

B. 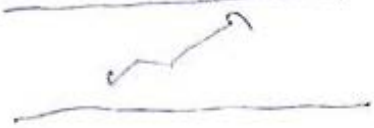

C. 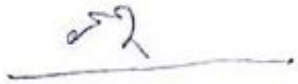

D. 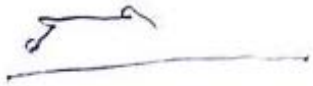

Options :

1. ✖ A

2. ✖ B

3. ✖ C

4. ✔ D

Question Number : 30 Question Id : 260269430 Display Question Number : Yes Single Line Question Option : No Option Orientation : Vertical

'सरकारी तौर पर' वाक्यांश को पूर्ण रूप से पहचानें:

A. 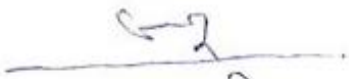

B. 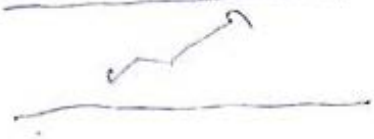

C. 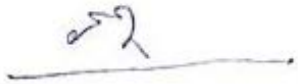

D. 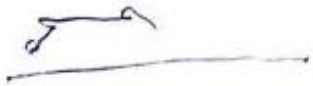

Options :

1. ✖ A

2. ✖ B

3. ✖ C

4. ✔ D

Question Number : 31 Question Id : 260269431 Display Question Number : Yes Single Line Question Option : No Option Orientation : Vertical

'प' वर्ग में 'फ' किस प्रकार लिखा जाता है?

Options :

1. ✔ ऊपर से नीचे

2. ✖ नीचे से ऊपर

3. ✖ बाएँ से दाहिने

4. ✖ दाहिने से बाएँ

Question Number : 31 Question Id : 260269431 Display Question Number : Yes Single Line Question Option : No Option Orientation : Vertical

'प' वर्ग में 'फ' किस प्रकार लिखा जाता है?

Options :

1. ✔ ऊपर से नीचे

2. ✖ नीचे से ऊपर

3. ✖ बाएँ से दाहिने

4. ✖ दाहिने से बाएँ

Question Number : 32 Question Id : 260269432 Display Question Number : Yes Single Line Question Option : No Option Orientation : Vertical

'सबसे बुरी बात' का सही वाक्यांश बताएँ:

A. 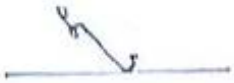

B. 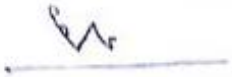

C. 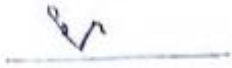

D. 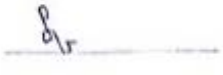

Options :

1. ✖ A

2. ✖ B

3. ✖ C

4. ✔ D

Question Number : 32 Question Id : 260269432 Display Question Number : Yes Single Line Question Option : No Option Orientation : Vertical

'सबसे बुरी बात' का सही वाक्यांश बताएँ:

A. 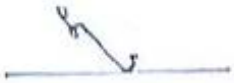

B. 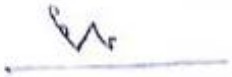

C. 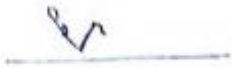

D. 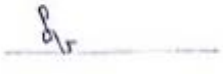

Options :

1. ✖ A

2. ✖ B

3. ✖ C

4. ✔ D

Question Number : 33 Question Id : 260269433 Display Question Number : Yes Single Line Question Option : No Option Orientation : Vertical

पूर्ण नियमानुसार 'शासनकाल' का सही संकेत लिपि बताएँ:

A. 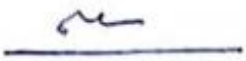

B. 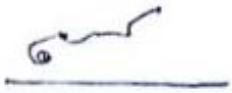

C. 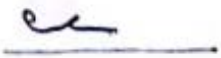

D. 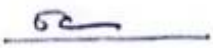

Options :

1. ✖ A

2. ✖ B

3. ✔ C

4. ✖ D

Question Number : 33 Question Id : 260269433 Display Question Number : Yes Single Line Question Option : No Option Orientation : Vertical

पूर्ण नियमानुसार 'शासनकाल' का सही संकेत लिपि बताएँ:

A. 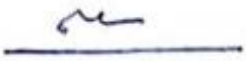

B. 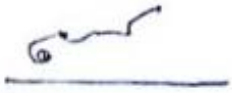

C. 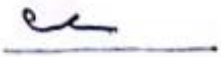

D. 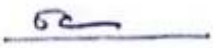

Options :

1. ✖ A

2. ✖ B

3. ✔ C

4. ✖ D

Question Number : 34 Question Id : 260269434 Display Question Number : Yes Single Line Question Option : No Option Orientation : Vertical

आशुलिपिक को पूर्ण रूप देने के लिए निम्नलिखित में से, और किस शिक्षा की आवश्यकता होती है?

Options :

1. ✖ हस्तलिपि

2. ✔ टंकण लिपि

3. ✖ संक्षिप्त लिपि

4. ✖ संकेत लिपि

Question Number : 34 Question Id : 260269434 Display Question Number : Yes Single Line Question Option : No Option Orientation : Vertical

आशुलिपिक को पूर्ण रूप देने के लिए निम्नलिखित में से, और किस शिक्षा की आवश्यकता होती है?

Options :

1. ✖ हस्तलिपि

2. ✔ टंकण लिपि

3. ✖ संक्षिप्त लिपि

4. ✖ संकेत लिपि

Question Number : 35 Question Id : 260269435 Display Question Number : Yes Single Line Question Option : No Option Orientation : Vertical

'हलचल' को पूर्ण नियमानुसार पहचानें:

A. _____

B. _____

C. _____

D. _____

Options :

1. ✖ A

2. ✔ B

3. ✖ C

4. ✖ D

Question Number : 35 Question Id : 260269435 Display Question Number : Yes Single Line Question Option : No Option Orientation : Vertical

'हलचल' को पूर्ण नियमानुसार पहचानें:

A. _____

B. _____

C. _____

D. _____

Options :

1. ✖ A

2. ✔ B

3. ✖ C

4. ✖ D

Question Number : 36 Question Id : 260269436 Display Question Number : Yes Single Line Question Option : No Option Orientation : Vertical

किसी व्यंजन में 'र' लटकन लगाने पर पहले क्या पढ़ा जाता है?

Options :

1. ✖ र

2. ✔ व्यंजन

3. ✖ स्वर

4. ✖ ल

Question Number : 36 Question Id : 260269436 Display Question Number : Yes Single Line Question Option : No Option Orientation : Vertical

किसी व्यंजन में 'र' लटकन लगाने पर पहले क्या पढ़ा जाता है?

Options :

1. ✖ र

2. ✔ व्यंजन

3. ✖ स्वर

4. ✖ ल

Question Number : 37 Question Id : 260269437 Display Question Number : Yes Single Line Question Option : No Option Orientation : Vertical

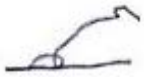 को पूर्ण नियमानुसार पहचानें:

Options :

1. ✖ महल तौर पर

2. ✖ मेलतौर पर

3. ✔ मिसाल के तौर पर

4. ✖ ई-मेल तौर पर

Question Number : 37 Question Id : 260269437 Display Question Number : Yes Single Line Question Option : No Option Orientation : Vertical

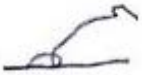 को पूर्ण नियमानुसार पहचानें:

Options :

1. ✖ महल तौर पर

2. ✖ मेलतौर पर

3. ✔ मिसाल के तौर पर

4. ✖ ई-मेल तौर पर

Question Number : 38 Question Id : 260269438 Display Question Number : Yes Single Line Question Option : No Option Orientation : Vertical

'सर्व साधारण' का सही वाक्यांश बताएँ:

A. 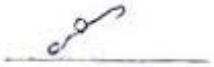

B. 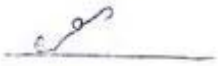

C. 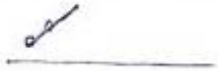

D. 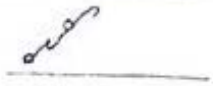

Options :

1. ✖ A

2. ✖ B

3. ✔ C

4. ✖ D

Question Number : 38 Question Id : 260269438 Display Question Number : Yes Single Line Question Option : No Option Orientation : Vertical

'सर्व साधारण' का सही वाक्यांश बताएँ:

A. 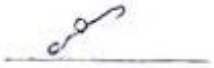

B. 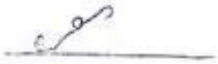

C. 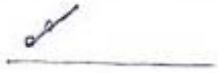

D. 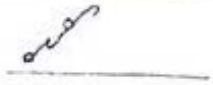

Options :

1. ✖ A

2. ✖ B

3. ✔ C

4. ✖ D

Question Number : 39 Question Id : 260269439 Display Question Number : Yes Single Line Question Option : No Option Orientation : Vertical

साधारण संक्षिप्त लिपि के अनुसार 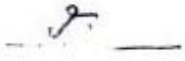 इस शब्द को पहचानें:

Options :

1. ✔ वास्तविक

2. ✖ वास्क

3. ✖ बेसक

4. ✖ वासक

Question Number : 39 Question Id : 260269439 Display Question Number : Yes Single Line Question Option : No Option Orientation : Vertical

साधारण संक्षिप्त लिपि के अनुसार 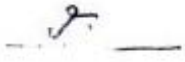 इस शब्द को पहचानें:

Options :

1. ✔ वास्तविक

2. ✖ वास्क

3. ✖ बेसक

4. ✖ वासक

Question Number : 40 Question Id : 260269440 Display Question Number : Yes Single Line Question Option : No Option Orientation : Vertical

पूर्ण नियमानुसार 'आमने-सामने' का सही वाक्यांश पहचानें:

A. 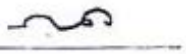

B. 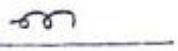

C. 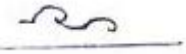

D. 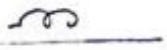

Options :

1. ✖ A

2. ✖ B

3. ✖ C

4. ✔ D

Question Number : 40 Question Id : 260269440 Display Question Number : Yes Single Line Question Option : No Option Orientation : Vertical

पूर्ण नियमानुसार 'आमने-सामने' का सही वाक्यांश पहचानें:

A. 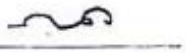

B. 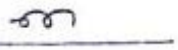

C. 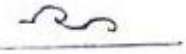

D. 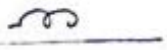

Options :

1. ✖ A

2. ✖ B

3. ✖ C

4. ✔ D

Question Number : 41 Question Id : 260269441 Display Question Number : Yes Single Line Question Option : No Option Orientation : Vertical

इस ___ वाक्यांश का सही रूपान्तर पहचानें:

Options :

1. ✔ कभी-कभी

2. ✖ कभी-भी

3. ✖ अभी-भी

4. ✖ अभी-कभी

Question Number : 41 Question Id : 260269441 Display Question Number : Yes Single Line Question Option : No Option Orientation : Vertical

इस ___ वाक्यांश का सही रूपान्तर पहचानें:

Options :

1. ✔ कभी-कभी

2. ✖ कभी-भी

3. ✖ अभी-भी

4. ✖ अभी-कभी

Question Number : 42 Question Id : 260269442 Display Question Number : Yes Single Line Question Option : No Option Orientation : Vertical

संकेत लिपि के व्यंजनों की रचना किन रेखाओं पर की गयी है?

Options :

1. ✖ सम रेखा, विषम रेखा

2. ✔ ज्योमिति, वक्र रेखा

3. ✖ विषम रेखा, सरल रेखा

4. ✖ वक्र रेखा, सम रेखा

Question Number : 42 Question Id : 260269442 Display Question Number : Yes Single Line Question Option : No Option Orientation : Vertical

संकेत लिपि के व्यंजनों की रचना किन रेखाओं पर की गयी है?

Options :

1. ✖ सम रेखा, विषम रेखा

2. ✔ ज्योमिति, वक्र रेखा

3. ✖ विषम रेखा, सरल रेखा

4. ✖ वक्र रेखा, सम रेखा

Question Number : 43 Question Id : 260269443 Display Question Number : Yes Single Line Question Option : No Option Orientation : Vertical

संकेतों की नियमित लम्बाई क्या होनी चाहिए?

Options :

1. ✖ $\frac{4}{10}$ इंच

2. ✖ $\frac{5}{10}$ इंच

3. ✔ $\frac{3}{10}$ इंच

4. ✖ $\frac{3}{11}$ इंच

Question Number : 43 Question Id : 260269443 Display Question Number : Yes Single Line Question Option : No Option Orientation : Vertical

संकेतों की नियमित लम्बाई क्या होनी चाहिए?

Options :

1. ✖ $\frac{4}{10}$ इंच

2. ✖ $\frac{5}{10}$ इंच

3. ✔ $\frac{3}{10}$ इंच

4. ✖ $\frac{3}{11}$ इंच

Question Number : 44 Question Id : 260269444 Display Question Number : Yes Single Line Question Option : No Option Orientation : Vertical

'भारतीय संविधान' को पूर्ण नियमानुसार पहचानें:

A. _____

B. _____

C. _____

D. _____

Options :

1. ✔ A

2. ✖ B

3. ✖ C

4. ✖ D

Question Number : 44 Question Id : 260269444 Display Question Number : Yes Single Line Question Option : No Option Orientation : Vertical

'भारतीय संविधान' को पूर्ण नियमानुसार पहचानें:

A. 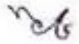

B. 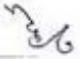

C. 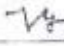

D. 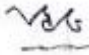

Options :

1. ✔ A

2. ✖ B

3. ✖ C

4. ✖ D

Question Number : 45 Question Id : 260269445 Display Question Number : Yes Single Line Question Option : No Option Orientation : Vertical

'केन्द्रीय मंत्रीमंडल' को साधारण संक्षिप्त लिपि के अनुसार पहचाने।

A. 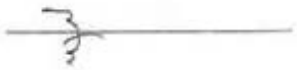

B. 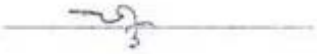

C. 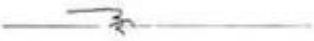

D. 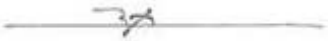

Options :

1. ✖ A

2. ✖ B

3. ✔ C

4. ✖ D

Question Number : 45 Question Id : 260269445 Display Question Number : Yes Single Line Question Option : No Option Orientation : Vertical

'केन्द्रीय मंत्रीमंडल' को साधारण संक्षिप्त लिपि के अनुसार पहचाने।

A. 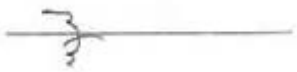

B. 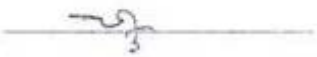

C. 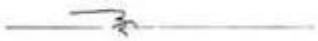

D. 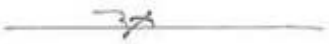

Options :

1. ✖ A

2. ✖ B

3. ✔ C

4. ✖ D

Question Number : 46 Question Id : 260269446 Display Question Number : Yes Single Line Question Option : No Option Orientation : Vertical

Fill in the blanks in the sentence below with suitable articles. Select your answer from the options given:

In ___ early hours of the morning, ___ Soviet Union's early-warning systems detected ___ incoming missile strike from ___ United States.

Options :

1. ✔ the, the, an, the

2. ✖ an, the, an, the

3. ✖ the, the, a, the

4. ✖ an, the, an, a

Question Number : 46 Question Id : 260269446 Display Question Number : Yes Single Line Question Option : No Option Orientation : Vertical

Fill in the blanks in the sentence below with suitable articles. Select your answer from the options given:

In ___ early hours of the morning, ___ Soviet Union's early-warning systems detected ___ incoming missile strike from ___ United States.

Options :

1. ✔ the, the, an, the

2. ✖ an, the, an, the

3. ✖ the, the, a, the

4. ✖ an, the, an, a

Question Number : 47 Question Id : 260269447 Display Question Number : Yes Single Line Question Option : No Option Orientation : Vertical

Fill in the blanks in the sentence below with suitable articles. Select your answer from the options given:

___ few days later Mr. Petrov received ___ official reprimand for what happened that night. Not for what he did, but for mistakes in ___logbook.

Options :

1. ✔ A, an, the

2. ✖ A, the, the

3. ✖ A, the, a

4. ✖ A, an, a

Question Number : 47 Question Id : 260269447 Display Question Number : Yes Single Line Question Option : No Option Orientation : Vertical

Fill in the blanks in the sentence below with suitable articles. Select your answer from the options given:

___ few days later Mr. Petrov received ___ official reprimand for what happened that night. Not for what he did, but for mistakes in ___logbook.

Options :

1. ✔ A, an, the

2. ✖ A, the, the

3. ✖ A, the, a

4. ✖ A, an, a

Question Number : 48 Question Id : 260269448 Display Question Number : Yes Single Line Question Option : No Option Orientation : Vertical

Fill in the blank in the sentence below with a suitable modal verb. Select your answer from the options given:

The system was telling him that the level of reliability of that alert was "highest". There _____ be no doubt. America had launched a missile.

Options :

1. ✔ could

2. ✖ may

3. ✖ can

4. ✖ will

Question Number : 48 Question Id : 260269448 Display Question Number : Yes Single Line Question Option : No Option Orientation : Vertical

Fill in the blank in the sentence below with a suitable modal verb. Select your answer from the options given:

The system was telling him that the level of reliability of that alert was "highest". There _____ be no doubt. America had launched a missile.

Options :

1. ✔ could

2. ✖ may

3. ✖ can

4. ✖ will

Question Number : 49 Question Id : 260269449 Display Question Number : Yes Single Line Question Option : No Option Orientation : Vertical

Read the sentence given below and from the options given below select the one that means the same as the highlighted phrase.

Rita keeps **blowing hot and cold** on the question of shifting to the USA from Delhi.

Options :

1. ✔ Changing opinion

2. ✖ Losing temper

3. ✖ Boasting

4. ✖ Getting into trouble

Question Number : 49 Question Id : 260269449 Display Question Number : Yes Single Line Question Option : No Option Orientation : Vertical

Read the sentence given below and from the options given below select the one that means the same as the highlighted phrase.

Rita keeps **blowing hot and cold** on the question of shifting to the USA from Delhi.

Options :

1. ✔ Changing opinion

2. ✖ Losing temper

3. ✖ Boasting

4. ✖ Getting into trouble

Question Number : 50 Question Id : 260269450 Display Question Number : Yes Single Line Question Option : No Option Orientation : Vertical

The sentence below has been given in four parts as options. One of the parts contains an error. Select the part (from the options) that has the error:

Options :

1. ✔ The duty officer Stanislav Petrov – who job it was

2. ✖ to register apparent enemy missile launches –

3. ✖ decided not to report them to his superiors,

4. ✖ and instead dismissed them as a false alarm.

Question Number : 50 Question Id : 260269450 Display Question Number : Yes Single Line Question Option : No Option Orientation : Vertical

The sentence below has been given in four parts as options. One of the parts contains an error. Select the part (from the options) that has the error:

Options :

1. ✔ The duty officer Stanislav Petrov – who job it was

2. ✖ to register apparent enemy missile launches –

3. ✖ decided not to report them to his superiors,

4. ✖ and instead dismissed them as a false alarm.

Question Number : 51 Question Id : 260269451 Display Question Number : Yes Single Line Question Option : No Option Orientation : Vertical

From the options given below, choose the one that has the correct spelling of the highlighted word:

Options :

1. ✖
Mr Petrov - who retired with the rank of **lieutanant** colonel and now lives in a small town near Moscow

2. ✖
Mr Petrov - who retired with the rank of **lieutenent** colonel and now lives in a small town near Moscow

3. ✔
Mr Petrov - who retired with the rank of **lieutenant** colonel and now lives in a small town near Moscow

4. ✖
Mr Petrov - who retired with the rank of **leutenant** colonel and now lives in a small town near Moscow

Question Number : 51 Question Id : 260269451 Display Question Number : Yes Single Line Question Option : No Option Orientation : Vertical

From the options given below, choose the one that has the correct spelling of the highlighted word:

Options :

1. ✖
Mr Petrov - who retired with the rank of **lieutanant** colonel and now lives in a small town near Moscow

2. ✖
Mr Petrov - who retired with the rank of **lieutenent** colonel and now lives in a small town near Moscow

3. ✔
Mr Petrov - who retired with the rank of **lieutenant** colonel and now lives in a small town near Moscow

4. ✖
Mr Petrov - who retired with the rank of **leutenant** colonel and now lives in a small town near Moscow

Question Number : 52 Question Id : 260269452 Display Question Number : Yes Single Line Question Option : No Option Orientation : Vertical

Select the option that offers the correct synonym of the highlighted word in the sentence given below. Pay attention to the meaning of the highlighted word in the sentence:

The bird watched the road for five minutes, fluttered in circles over the **unperturbed** passengers then departed through the window and out into the tough, tawny hills

Options :

1. ✔ undisturbed

2. ✖ unvexed

3. ✖ excited

4. ✖ happy

Question Number : 52 Question Id : 260269452 Display Question Number : Yes Single Line Question Option : No Option Orientation : Vertical

Select the option that offers the correct synonym of the highlighted word in the sentence given below. Pay attention to the meaning of the highlighted word in the sentence:

The bird watched the road for five minutes, fluttered in circles over the **unperturbed** passengers then departed through the window and out into the tough, tawny hills

Options :

1. ✔ undisturbed

2. ✖ unvexed

3. ✖ excited

4. ✖ happy

Question Number : 53 Question Id : 260269453 Display Question Number : Yes Single Line Question Option : No Option Orientation : Vertical

Select the option that offers the correct antonym of the highlighted word in the sentence given below. Pay attention to the meaning of the highlighted word in the sentence:

Fragments of shell and other remains show they consumed crustaceans such as crabs, which likely took shelter in rotting wood.

Options :

1. ✖ iota

2. ✖ sliver

3. ✔ entirety

4. ✖ sum

Question Number : 53 Question Id : 260269453 Display Question Number : Yes Single Line Question Option : No Option Orientation : Vertical

Select the option that offers the correct antonym of the highlighted word in the sentence given below. Pay attention to the meaning of the highlighted word in the sentence:

Fragments of shell and other remains show they consumed crustaceans such as crabs, which likely took shelter in rotting wood.

Options :

1. ✖ iota
2. ✖ sliver
3. ✔ entirety
4. ✖ sum

Question Number : 54 Question Id : 260269454 Display Question Number : Yes Single Line Question Option : No Option Orientation : Vertical

Choose from the options given below the one that means the same as the highlighted words.

Companies often use **secret writing** to protect private information.

Options :

1. ✖ Chiromancy
2. ✔ Cryptograph
3. ✖ Crescograph
4. ✖ Crescendo

Question Number : 54 Question Id : 260269454 Display Question Number : Yes Single Line Question Option : No Option Orientation : Vertical

Choose from the options given below the one that means the same as the highlighted words.

Companies often use **secret writing** to protect private information.

Options :

1. ✖ Chiromancy
2. ✔ Cryptograph
3. ✖ Crescograph

4. ✖ Crescendo

Question Number : 55 Question Id : 260269455 Display Question Number : Yes Single Line Question Option : No Option Orientation : Vertical

From the options given below, select the one that has the prepositions placed correctly to form a proper sentence.

Options :

1. ✖ We were told he had a brain tumour the size of a golf ball from his cerebellum.

2. ✖ We were told he had a brain tumour the size of a golf ball into his cerebellum.

3. ✖ We were told he had a brain tumour the size of a golf ball against his cerebellum.

4. ✔ We were told he had a brain tumour the size of a golf ball in his cerebellum.

Question Number : 55 Question Id : 260269455 Display Question Number : Yes Single Line Question Option : No Option Orientation : Vertical

From the options given below, select the one that has the prepositions placed correctly to form a proper sentence.

Options :

1. ✖ We were told he had a brain tumour the size of a golf ball from his cerebellum.

2. ✖ We were told he had a brain tumour the size of a golf ball into his cerebellum.

3. ✖ We were told he had a brain tumour the size of a golf ball against his cerebellum.

4. ✔ We were told he had a brain tumour the size of a golf ball in his cerebellum.

Question Number : 56 Question Id : 260269456 Display Question Number : Yes Single Line Question Option : No Option Orientation : Vertical

कौन-सा शब्द भाववाचक संज्ञा है?

Options :

1. ✖ निर्यामत

2. ✖ धनवान

3. ✖ अनुशासित

4. ✔ बचपन

Question Number : 56 Question Id : 260269456 Display Question Number : Yes Single Line Question Option : No Option Orientation : Vertical

कौन-सा शब्द भाववाचक संज्ञा है?

Options :

1. ✖ निर्यामत

2. ✖ धनवान

3. ✖ अनुशासित

4. ✔ बचपन

Question Number : 57 Question Id : 260269457 Display Question Number : Yes Single Line Question Option : No Option Orientation : Vertical

'जो कठिनाई से प्राप्त हो' - के लिए एक शब्द होगा:

Options :

1. ✖ दुर्गुण

2. ✔ दुर्लभ

3. ✖ कठिन न हो

4. ✖ सुलभ

Question Number : 57 Question Id : 260269457 Display Question Number : Yes Single Line Question Option : No Option Orientation : Vertical

'जो कठिनाई से प्राप्त हो' - के लिए एक शब्द होगा:

Options :

1. ✖ दुर्गुण

2. ✔ दुर्लभ

3. ✖ कठिन न हो

4. ✖ सुलभ

Question Number : 58 Question Id : 260269458 Display Question Number : Yes Single Line Question Option : No Option Orientation : Vertical

निम्नलिखित में से कौन-सा वाक्य शुद्ध है?

Options :

1. ✖ माता-पिता के आशीर्वाद से जीवन सफल होना चाहिए।

2. ✖ माता-पिता का आशीर्वाद से जीवन सफल होती है।

3. ✔ माता-पिता का आशीर्वाद जीवन को सफल बनाता है।

4. ✖ माता-पिता का आशीर्वाद जिवन सफल बनाता है।

Question Number : 58 Question Id : 260269458 Display Question Number : Yes Single Line Question Option : No Option Orientation : Vertical

निम्नलिखित में से कौन-सा वाक्य शुद्ध है?

Options :

1. ✖ माता-पिता के आशीर्वाद से जीवन सफल होना चाहिए।

2. ✖ माता-पिता का आशीर्वाद से जीवन सफल होती है।

3. ✔ माता-पिता का आशीर्वाद जीवन को सफल बनाता है।

4. ✖ माता-पिता का आशीर्वाद जिवन सफल बनाता है।

Question Number : 59 Question Id : 260269459 Display Question Number : Yes Single Line Question Option : No Option Orientation : Vertical

हमें बड़ो का <u>सम्मान</u> करना चाहिए।
रेखांकित शब्द का विलोम क्या होगा?

Options :

1. ✔ अपमान

2. ✖ अत्याचार

3. ✖ आदर

4. ✖ मान

Question Number : 59 Question Id : 260269459 Display Question Number : Yes Single Line Question Option : No Option Orientation : Vertical

हमें बड़ो का सम्मान करना चाहिए।
रेखांकित शब्द का विलोम क्या होगा?

Options :

1. ✔ अपमान

2. ✖ अत्याचार

3. ✖ आदर

4. ✖ मान

Question Number : 60 Question Id : 260269460 Display Question Number : Yes Single Line Question Option : No Option Orientation : Vertical

कौन-सा वाक्य प्रेरणार्थक है?

Options :

1. ✔ भूखे को खाना खिलाना चाहिए।

2. ✖ वह गाना गा रहा है।

3. ✖ बच्चे रोकर अपना उल्लू सीधा कर लेते हैं।

4. ✖ वह पुस्तक अच्छी है।

Question Number : 60 Question Id : 260269460 Display Question Number : Yes Single Line Question Option : No Option Orientation : Vertical

कौन-सा वाक्य प्रेरणार्थक है?

Options :

1. ✔ भूखे को खाना खिलाना चाहिए।

2. ✖ वह गाना गा रहा है।

3. ✖ बच्चे रोकर अपना उल्लू सीधा कर लेते हैं।

4. ✖ वह पुस्तक अच्छी है।

Question Number : 61 Question Id : 260269461 Display Question Number : Yes Single Line Question Option : No Option Orientation : Vertical

महा + उत्सव का संधिरूप होगा:

Options :

1. ✔ महोत्सव

2. ✖ माहोत्सव

3. ✖ महात्सव

4. ✖ महोतसव

Question Number : 61 Question Id : 260269461 Display Question Number : Yes Single Line Question Option : No Option Orientation : Vertical

महा + उत्सव का संधिरूप होगा:

Options :

1. ✔ महोत्सव

2. ✖ माहोत्सव

3. ✖ महात्सव

4. ✖ महोतसव

Question Number : 62 Question Id : 260269462 Display Question Number : Yes Single Line Question Option : No Option Orientation : Vertical

जहाँ एक ही शब्द बार-बार आता हो लेकिन शब्द का अर्थ अलग हो वहाँ अलंकार होगा:

Options :

1. ✖ अनुप्रास

2. ✔ यमक

3. ✖ श्लेष

4. ✖ उपमा

Question Number : 62 Question Id : 260269462 Display Question Number : Yes Single Line Question Option : No Option Orientation : Vertical

जहाँ एक ही शब्द बार-बार आता हो लेकिन शब्द का अर्थ अलग हो वहाँ अलंकार होगा:

Options :

1. ✖ अनुप्रास

2. ✔ यमक

3. ✖ श्लेष

4. ✖ उपमा

Question Number : 63 Question Id : 260269463 Display Question Number : Yes Single Line Question Option : No Option Orientation : Vertical

निम्नलिखित शब्दों में से देशी / देशज शब्द को पहचानिए।

Options :

1. ✖ टेलीफ़ोन

2. ✖ कॉलेज

3. ✔ पगड़ी

4. ✖ रेडियो

Question Number : 63 Question Id : 260269463 Display Question Number : Yes Single Line Question Option : No Option Orientation : Vertical

निम्नलिखित शब्दों में से देशी / देशज शब्द को पहचानिए।

Options :

1. ✖ टेलीफ़ोन

2. ✖ कॉलेज

3. ✔ पगड़ी

4. ✖ रेडियो

Question Number : 64 Question Id : 260269464 Display Question Number : Yes Single Line Question Option : No Option Orientation : Vertical

'रति' किस रस का स्थायी भाव है?

Options :

1. ✔ श्रृंगार रस का

2. ✖ वीर रस का

3. ✖ रौद्र रस का

4. ✖ करुण रस का

Question Number : 64 Question Id : 260269464 Display Question Number : Yes Single Line Question Option : No Option Orientation : Vertical

'रति' किस रस का स्थायी भाव है?

Options :

1. ✔ श्रृंगार रस का

2. ✖ वीर रस का

3. ✖ रौद्र रस का

4. ✖ करुण रस का

Question Number : 65 Question Id : 260269465 Display Question Number : Yes Single Line Question Option : No Option Orientation : Vertical

हमें माता-पिता की सेवा करनी चाहिए। रेखांकित शब्द में कौन-सा समास समाहित है?

Options :

1. ✖ व्दिगु समास

2. ✖ तत्पुरुष समास

3. ✖ कर्मधारय समास

4. ✔ द्वंद्व समास

Question Number : 65 Question Id : 260269465 Display Question Number : Yes Single Line Question Option : No Option Orientation : Vertical

हमें माता-पिता की सेवा करनी चाहिए। रेखांकित शब्द में कौन-सा समास समाहित है?

Options :

1. ✖ व्दिगु समास

2. ✖ तत्पुरुष समास

3. ✖ कर्मधारय समास

4. ✔ द्वंद्व समास

Question Number : 66 Question Id : 260269466 Display Question Number : Yes Single Line Question Option : No Option Orientation : Vertical

On dividing a number by 4, the remainder is 2. The quotient, so obtained, when divided by 5, the remainder is 3. Now, the quotient so obtained when divided by 6, the remainder is 5. If the last quotient is 7, then the sum of digits of the original number is:

Options :

1. ✖ 14

2. ✖ 17

3. ✔ 18

4. ✖ 20

Question Number : 66 Question Id : 260269466 Display Question Number : Yes Single Line Question Option : No Option Orientation : Vertical

किसी संख्या को 4 से विभाजित करने पर 2 शेष रहता है। इससे प्राप्त भागफल को जब 5 से विभाजित किया जाता है तो 3 शेष रहता है। अब प्राप्त भागफल को जब 6 से विभाजित किया जाता है तो 5 शेष बचता है। यदि अंतिम भागफल 7 है, तो मूल संख्या के अंकों का योग होगा:

Options :

1. ✖ 14

2. ✖ 17

3. ✔ 18

4. ✖ 20

Question Number : 67 Question Id : 260269467 Display Question Number : Yes Single Line Question Option : No Option Orientation : Vertical

The monthly expenditure of Raman is $66\frac{2}{3}\%$ of his monthly income. Next month, his income will increase by 14% and his expenditure will increase by 10%. The percentage increase in his savings will be:

Options :

1. ✔ 22%

2. ✖ 24%

3. ✖ 25%

4. ✖ 28%

Question Number : 67 Question Id : 260269467 Display Question Number : Yes Single Line Question Option : No Option Orientation : Vertical

रमन का मासिक व्यय उसकी मासिक आय का $66\frac{2}{3}\%$ है। अगले महीने उसकी आय में 14% की वृद्धि होगी और उसके व्यय में 10% की वृद्धि होगी। उसकी बचत में इतने प्रतिशत वृद्धि होगी:

Options :

1. ✔ 22%

2. ✖ 24%

3. ✖ 25%

4. ✖ 28%

Question Number : 68 Question Id : 260269468 Display Question Number : Yes Single Line Question Option : No Option Orientation : Vertical

There are x children in a camp and their average weight is 20 kg. If 5 children, each weighing 12 kg, join the camp or if 10 children each weighing 21 kg leave the camp, the average weight in both cases remains the same. What is the value of x?

Options :

1. ✖ 14

2. ✔ 15

3. ✖ 16

4. ✖ 18

Question Number : 68 Question Id : 260269468 Display Question Number : Yes Single Line Question Option : No Option Orientation : Vertical

किसी शिविर में x बच्चे हैं, और उनका औसत वज़न 20 किलोग्राम है। यदि 5 बच्चे, जिनमें से प्रत्येक का वज़न 12 किलोग्राम है, शिविर में शामिल हो जाते हैं या 10 बच्चे, जिनमें से प्रत्येक का वज़न 21 किलोग्राम है, शिविर छोड़ देते हैं, तो दोनों मामलों में औसत वज़न समान रहता है। x का मान क्या है?

Options :

1. ✖ 14

2. ✔ 15

3. ✖ 16

4. ✖ 18

Question Number : 69 Question Id : 260269469 Display Question Number : Yes Single Line Question Option : No Option Orientation : Vertical

If the rate of interest is 10% per annum, compounded annually, and the interest on a certain sum after 2 years is ₹ 4,200, what will be the interest after 4 years?

Options :

1. ✖ ₹ 8,400

2. ✖ ₹ 8,428

3. ✔ ₹ 9,282

4. ✖ ₹ 9,822

Question Number : 69 Question Id : 260269469 Display Question Number : Yes Single Line Question Option : No Option Orientation : Vertical

यदि 10% वार्षिक की दर पर चक्रवृद्धि ब्याज वार्षिक समायोजित किया जाता है और 2 वर्ष बाद किसी निश्चित राशि पर ₹ 4,200 ब्याज मिलता है तो 4 वर्ष बाद ब्याज कितना होगा?

Options :

1. ✖ ₹ 8,400

2. ✖ ₹ 8,428

3. ✔ ₹ 9,282

4. ✖ ₹ 9,822

Question Number : 70 Question Id : 260269470 Display Question Number : Yes Single Line Question Option : No Option Orientation : Vertical

An article is marked y% above the cost. The discount of $\frac{2y}{3}$% is given on the marked price. If the profit is 0.04% of the cost price, then the value(s) of y lies between:

Options :

1. ✖ 10 and 18

2. ✖ 15 and 20

3. ✔ 19 and 31

4. ✖ 22 and 30

Question Number : 70 Question Id : 260269470 Display Question Number : Yes Single Line Question Option : No Option Orientation : Vertical

एक वस्तु का अंकित मूल्य लागत से $y\%$ अधिक है। अंकित मूल्य पर $\frac{2y}{3}\%$ की छूट दी जाती है। यदि लाभ लागत मूल्य का 0.04% है, तो y का मूल्य निम्नलिखित में से किसके बीच है?

Options :

1. ✖ 10 और 18

2. ✖ 15 और 20

3. ✔ 19 और 31

4. ✖ 22 और 30

Question Number : 71 Question Id : 260269471 Display Question Number : Yes Single Line Question Option : No Option Orientation : Vertical

Three pipes P, Q and R are fit in a tank. P and Q can fill the tank in 12 and 18 minutes respectively, while pipe R can empty it in 36 minutes when it is full of water. All the pipes are opened simultaneously. R was closed 4 minutes before the tank was filled. In how much time was the empty tank filled up completely?

Options :

1. ✖ 10 minutes

2. ✔ 8 minutes

3. ✖ 7 minutes

4. ✖ 6 minutes

Question Number : 71 Question Id : 260269471 Display Question Number : Yes Single Line Question Option : No Option Orientation : Vertical

P, Q और R तीन पाइप एक टैंक में लगाए गए हैं। P और Q टैंक को क्रमश: 12 और 18 मिनट में भर सकते हैं, जबकि R पानी से पूरे भरे टैंक को 36 मिनट में खाली कर सकता है। सभी पाइप एक साथ खोले जाते हैं। R को टैंक भरने से 4 मिनट पहले बंद किया जाता है। खाली टैंक कितने समय में पानी से पूरी तरह भर गया था?

Options :

1. ✖ 10 मिनट

2. ✔ 8 मिनट

3. ✖ 7 मिनट

4. ✖ 6 मिनट

Question Number : 72 Question Id : 260269472 Display Question Number : Yes Single Line Question Option : No Option Orientation : Vertical

In a class, the number of boys to that of girls is in the ratio 2 : 3. The number of students who passed to those who failed is the ratio 5 : 3. Among boys, the ratio of those passed to those who failed is 1 : 3. What is the ratio of girls who passed to those who failed?

Options :

1. ✖ 5 : 1

2. ✖ 5 : 2

3. ✖ 7 : 2

4. ✔ 7 : 1

Question Number : 72 Question Id : 260269472 Display Question Number : Yes Single Line Question Option : No Option Orientation : Vertical

एक कक्षा में लड़कों और लड़कियों की संख्या 2 : 3 के अनुपात में है। उत्तीर्ण और अनुत्तीर्ण छात्रों का अनुपात 5 : 3 है। लड़कों में उत्तीर्ण और अनुत्तीर्ण छात्रों का अनुपात 1 : 3 है। उत्तीर्ण और अनुत्तीर्ण लड़कियों का अनुपात कितना है?

Options :

1. ✖ 5 : 1

2. ✖ 5 : 2

3. ✖ 7 : 2

4. ✔ 7 : 1

Question Number : 73 Question Id : 260269473 Display Question Number : Yes Single Line Question Option : No Option Orientation : Vertical

If Abhi travels 40 km/hour faster than his usual speed, he will take 2 hours less to cover a certain distance. But if he travels 20 km/hour slower than his usual speed, he will take 2 hours more to cover the same distance. The distance (in km) is:

Options :

1. ✔ 480 km

2. ✖ 420 km

3. ✖ 400 km

4. ✖ 360 km

Question Number : 73 Question Id : 260269473 Display Question Number : Yes Single Line Question Option : No Option Orientation : Vertical

अगर अभि अपनी सामान्य गति से 40 किलोमीटर/घंटे अधिक तेज़ी से यात्रा करता है, तो एक निश्चित दूरी तय करने में उसे 2 घंटे कम समय लगता है। यदि वह अपनी सामान्य गति से 20 किलोमीटर/घंटे धीरे यात्रा करता है तो वह उसी दूरी को तय करने में 2 घंटे अधिक लेता है। दूरी (किलोमीटर में) है:

Options :

1. ✔ 480 किलोमीटर

2. ✖ 420 किलोमीटर

3. ✖ 400 किलोमीटर

4. ✖ 360 किलोमीटर

Question Number : 74 Question Id : 260269474 Display Question Number : Yes Single Line Question Option : No Option Orientation : Vertical

The ratios of alcohol and water in three solutions are 5 : 1, 1 : 2 and 7 : 2 respectively. If they are mixed in the ratio 2 : 1 : 3, what is the ratio of alcohol to water in the solution so obtained?

Options :

1. ✖ 13 : 6

2. ✖ 11 : 8

3. ✖ 11 : 7

4. ✔ 13 : 5

Question Number : 74 Question Id : 260269474 Display Question Number : Yes Single Line Question Option : No Option Orientation : Vertical

तीन घोलों में मद्य और पानी का अनुपात क्रमशः 5 : 1, 1 : 2 और 7 : 2 है। यदि इन्हें 2 : 1 : 3 के अनुपात में मिलाया जाता है, तो इस प्रकार बने घोल में मद्य से पानी का अनुपात कितना होगा?

Options :

1. ✖ 13 : 6

2. ✖ 11 : 8

3. ✖ 11 : 7

4. ✔ 13 : 5

Question Number : 75 Question Id : 260269475 Display Question Number : Yes Single Line Question Option : No Option Orientation : Vertical

If α and β are the roots of the equation $\frac{4}{x+2}-\frac{2}{x+5}=\frac{15}{x+3}-\frac{12}{x+4},(x\neq -8)$, then the value of $(\alpha^2+\beta^2)$ is:

Options :

1. ✖ 49

2. ✔ 37

3. ✖ 36

4. ✖ 61

Question Number : 75 Question Id : 260269475 Display Question Number : Yes Single Line Question Option : No Option Orientation : Vertical

यदि α और β समीकरण $\frac{4}{x+2}-\frac{2}{x+5}=\frac{15}{x+3}-\frac{12}{x+4},(x\neq -8)$ के मूल हों, तो $(\alpha^2+\beta^2)$ का मान होगा:

Options :

1. ✖ 49

2. ✔ 37

3. ✖ 36

4. ✖ 61

Question Number : 76 Question Id : 260269476 Display Question Number : Yes Single Line Question Option : No Option Orientation : Vertical

A ball of mass 5 kg is moving along a straight line. The time taken by a constant force of 5.0 N to increase the momentum of the ball from 25 kg m s^{-1} to 50 kg m s^{-1} is:

Options :

1. ✖ 2 s

2. ✔ 5 s

3. ✖ 10 s

4. ✖ 15 s

Question Number : 76 Question Id : 260269476 Display Question Number : Yes Single Line Question Option : No Option Orientation : Vertical

5 किलोग्राम द्रव्यमान की गेंद एक सीधी रेखा में चल रही है। गेंद के संवेग में 25 किलोग्राम मीटर सेकंड$^{-1}$ से 50 किलोग्राम मीटर सेकंड$^{-1}$ की वृद्धि करने में लगे नियत बल 5.0 न्यूटन द्वारा लिया गया समय है:

Options :

1. ✖ 2 सेकंड

2. ✔ 5 सेकंड

3. ✖ 10 सेकंड

4. ✖ 15 सेकंड

Question Number : 77 Question Id : 260269477 Display Question Number : Yes Single Line Question Option : No Option Orientation : Vertical

A bullet of 0.04 kg is fired horizontally with a velocity of 90 m/s from a pistol of 2.4 kg. The velocity of the pistol after firing the bullet is:

Options :

1. ✔ −1.5 m/s

2. ✖ 1.5 m/s

3. ✖ −2.0 m/s

4. ✖ 2.0 m/s

Question Number : 77 Question Id : 260269477 Display Question Number : Yes Single Line Question Option : No Option Orientation : Vertical

2.4 किलोग्राम की पिस्टल से एक 0.04 किलोग्राम की गोली क्षैतिज दिशा में 90 मीटर/सेकंड के वेग से चलाई जाती है। गोली चलाने के बाद पिस्टल का वेग होगा:

Options :

1. ✔ −1.5 मीटर/सेकंड

2. ✖ 1.5 मीटर/सेकंड

3. ✖ −2.0 मीटर/सेकंड

4. ✖ 2.0 मीटर/सेकंड

Question Number : 78 Question Id : 260269478 Display Question Number : Yes Single Line Question Option : No Option Orientation : Vertical

A porter raises a box of 20 kg through a height of 1.5 m. The work done by him is:

Options :

1. ✖ −147 J

2. ✖ 147J

3. ✖ −294 J

4. ✔ 294 J

Question Number : 78 Question Id : 260269478 Display Question Number : Yes Single Line Question Option : No Option Orientation : Vertical

एक कुली 20 किलोग्राम के एक डब्बे को 1.5 मीटर की ऊंचाई तक उठाता है। उसके द्वारा किया गया कार्य है:

Options :

1. ✖ -147 जूल

2. ✖ 147 जूल

3. ✖ -294 जूल

4. ✔ 294 जूल

Question Number : 79 Question Id : 260269479 Display Question Number : Yes Single Line Question Option : No Option Orientation : Vertical

A boy of 30 kg runs up a flight of stairs having a rise of 8 m in a time of 4.9 s. The rate of work done by him is:

Options :

1. ✖ 120 W

2. ✖ 240 W

3. ✖ 360 W

4. ✔ 480 W

Question Number : 79 Question Id : 260269479 Display Question Number : Yes Single Line Question Option : No Option Orientation : Vertical

30 किलोग्राम का एक लड़का 8 मीटर ऊंची सीढ़ियां 4.9 सेकंड. में चढ़ जाता है। उसके द्वारा किए गए कार्य की दर है:

Options :

1. ✖ 120 वॉट

2. ✖ 240 वॉट

3. ✖ 360 वॉट

4. ✔ 480 वॉट

Question Number : 80 Question Id : 260269480 Display Question Number : Yes Single Line Question Option : No Option Orientation : Vertical

The mass of a planet is $\frac{1}{8}$ th the mass of Earth and its radius is $\frac{1}{4}$ th the radius of the Earth. If an object weighs 200 N on the surface of the Earth, then its weight on the surface of the planet would be:

Options :

1. ✖ 200 N

2. ✖ 300 N

3. ✔ 400 N

4. ✖ 600 N

Question Number : 80 Question Id : 260269480 Display Question Number : Yes Single Line Question Option : No Option Orientation : Vertical

एक ग्रह का द्रव्यमान पृथ्वी के द्रव्यमान का $\frac{1}{8}$ और इसकी त्रिज्या पृथ्वी की त्रिज्या की $\frac{1}{4}$ है। यदि पृथ्वी की सतह पर किसी वस्तु का भार 200 न्यूटन है तो ग्रह की सतह पर इसका भार होगा:

Options :

1. ✖ 200 न्यूटन

2. ✖ 300 न्यूटन

3. ✔ 400 न्यूटन

4. ✖ 600 न्यूटन

Question Number : 81 Question Id : 260269481 Display Question Number : Yes Single Line Question Option : No Option Orientation : Vertical

The chemical formula of 'Milk of Magnesia', a mild base used in antacid tablets, is:

Options :

1. ✖ NaOH

2. ✔ $Mg(OH)_2$

3. ✖ $Al(OH)_3$

4. ✖ $CaOCl_2$

Question Number : 81 Question Id : 260269481 Display Question Number : Yes Single Line Question Option : No Option Orientation : Vertical

प्रतिअम्ल (एंटैसिड) टेबलेट्स में इस्तेमाल किए जाने वाले हल्के क्षार 'मिल्क ऑफ मैग्नीशिया' का रासायनिक सूत्र क्या होता है?

Options :

1. ✖ NaOH

2. ✔ $Mg(OH)_2$

3. ✖ $Al(OH)_3$

4. ✖ $CaOCl_2$

Question Number : 82 Question Id : 260269482 Display Question Number : Yes Single Line Question Option : No Option Orientation : Vertical

How many replaceable hydrogen atoms are present in one molecule of phosphoric acid?

Options :

1. ✖ 1

2. ✖ 2

3. ✔ 3

4. ✖ 4

Question Number : 82 Question Id : 260269482 Display Question Number : Yes Single Line Question Option : No Option Orientation : Vertical

फॉस्फोरिक अम्ल के एक अणु में कितने प्रतिस्थापनीय हाइड्रोजन परमाणु उपस्थित होते हैं?

Options :

1. ✖ 1

2. ✖ 2

3. ✔ 3

4. ✖ 4

Question Number : 83 Question Id : 260269483 Display Question Number : Yes Single Line Question Option : No Option Orientation : Vertical

Which one of the following represents the electronic configuration of a univalent metal?

Options :

1. ✔ 2, 8, 1

2. ✖ 2, 8, 2

3. ✖ 2, 8, 3

4. ✖ 2, 8, 4

Question Number : 83 Question Id : 260269483 Display Question Number : Yes Single Line Question Option : No Option Orientation : Vertical

निम्नलिखित में से कौन सा विकल्प एकसंयोजी धातु (यूनिवेलेंट मेटल) के इलेक्ट्रॉनिक विन्यास को प्रदर्शित करता है?

Options :

1. ✔ 2, 8, 1

2. ✖ 2, 8, 2

3. ✖ 2, 8, 3

4. ✖ 2, 8, 4

Question Number : 84 Question Id : 260269484 Display Question Number : Yes Single Line Question Option : No Option Orientation : Vertical

Which one of the following metals is most reactive?

Options :

1. ✖ Copper

2. ✖ Lead

3. ✖ Iron

4. ✔ Zinc

Question Number : 84 Question Id : 260269484 Display Question Number : Yes Single Line Question Option : No Option Orientation : Vertical

निम्नलिखित में से कौन सी धातु सर्वाधिक अभिक्रियाशील है?

Options :

1. ✖ तांबा (कॉपर)

2. ✖ सीसा (लेड)

3. ✖ लोहा (आयरन)

4. ✔ जस्ता (जिंक)

Question Number : 85 Question Id : 260269485 Display Question Number : Yes Single Line Question Option : No Option Orientation : Vertical

What is the total number of atoms present in 9.8 gram of phosphoric acid?

Options :

1. ✔ $8 \times 6.023 \times 10^{22}$

2. ✖ $6 \times 6.023 \times 10^{23}$

3. ✖ 6.023×10^{22}

4. ✖ 6.023×10^{24}

Question Number : 85 Question Id : 260269485 Display Question Number : Yes Single Line Question Option : No Option Orientation : Vertical

9.8 ग्राम फॉस्फोरिक अम्ल में उपस्थित कुल परमाणुओं की संख्या कितनी होगी?

Options :

1. ✔ $8 \times 6.023 \times 10^{22}$

2. ✖ $6 \times 6.023 \times 10^{23}$

3. ✖ 6.023×10^{22}

4. ✖ 6.023×10^{24}

Question Number : 86 Question Id : 260269486 Display Question Number : Yes Single Line Question Option : No Option Orientation : Vertical

Which of the following Indian folk theatres is NOT associated with Kerala?

Options :

1. ✔ Gombeyatta

2. ✖ Koodiyaattam

3. ✖ Mudiyettu

4. ✖ Krishnanttam

Question Number : 86 Question Id : 260269486 Display Question Number : Yes Single Line Question Option : No Option Orientation : Vertical

निम्नलिखित में से कौन-सा भारतीय लोक नाटक केरल से जुड़ा हुआ नहीं है?

Options :

1. ✔ गोम्बेयट्टा

2. ✖ कुडियाट्टम

3. ✖ मुडियेट्टू

4. ✖ कृष्णाट्टम

Question Number : 87 Question Id : 260269487 Display Question Number : Yes Single Line Question Option : No Option Orientation : Vertical

Who had raised the famous slogan 'Jai Jawan, Jai Kisan' in 1965, symbolising the country's resolve to face both challenges – war with Pakistan and serious food crises?

Options :

1. ✔ Lal Bahadur Shastri

2. ✖ Indira Gandhi

3. ✖ Gulzari Lal Nanda

4. ✖ Morarji Desai

Question Number : 87 Question Id : 260269487 Display Question Number : Yes Single Line Question Option : No Option Orientation : Vertical

1965 में पाकिस्तान-युद्ध और गंभीर खाद्य संकट की दो चुनौतियों का सामना करने के लिए देश के दृढ़संकल्प के प्रतीक के तौर पर 'जय जवान, जय किसान' का लोकप्रिय नारा किसने दिया था?

Options :

1. ✔ लाल बहादुर शास्त्री

2. ✖ इंदिरा गांधी

3. ✖ गुलज़ारी लाल नंदा

4. ✖ मोरारजी देसाई

Question Number : 88 Question Id : 260269488 Display Question Number : Yes Single Line Question Option : No Option Orientation : Vertical

According to the report published by the Department of Agriculture Cooperation and Farmers Welfare titled 'Agricultural Statistics at a Glance 2016', which was the largest WHEAT producing state during 2015-16 (considering production in absolute terms)?

Options :

1. ✖ Madhya Pradesh

2. ✔ Uttar Pradesh

3. ✖ Punjab

4. ✖ Karnataka

Question Number : 88 Question Id : 260269488 Display Question Number : Yes Single Line Question Option : No Option Orientation : Vertical

कृषि, सहयोग और किसान कल्याण विभाग द्वारा 'कृषि सांख्यिकी एक नज़र में, 2016' शीर्षक से प्रकाशित रिपोर्ट के अनुसार 2015-16 के दौरान गेहूं का सर्वाधिक उत्पादन करने वाला राज्य कौन-सा था (उत्पादन को समग्र शर्तों में मान कर)?

Options :

1. ✖ मध्य प्रदेश

2. ✔ उत्तर प्रदेश

3. ✖ पंजाब

4. ✖ कर्नाटक

Question Number : 89 Question Id : 260269489 Display Question Number : Yes Single Line Question Option : No Option Orientation : Vertical

According to the Union Budget 2017-18, which of the following platforms is set up to take the best teaching-learning resources to all, including the most disadvantaged, in the form of online courses taught by the best faculty?

Options :

1. ✔ Swayam

2. ✖ Charitra

3. ✖ Shikshan

4. ✖ Vinay

Question Number : 89 Question Id : 260269489 Display Question Number : Yes Single Line Question Option : No Option Orientation : Vertical

केंद्रीय बजट 2017-18 के अनुसार सर्वश्रेष्ठ संकाय सदस्यों द्वारा पढ़ाए गए ऑनलाइन पाठ्यक्रमों के रूप में सर्वाधिक वंचित लोगों सहित सभी तक अध्यापन-अध्ययन (टीचिंग-लर्निंग) के सर्वश्रेष्ठ संसाधनों को पहुंचाने के लिए निम्नलिखित में से कौन-सा मंच स्थापित किया गया है?

Options :

1. ✔ स्वयम्

2. ✖ चरित्र

3. ✖ शिक्षण

4. ✖ विनय

Question Number : 90 Question Id : 260269490 Display Question Number : Yes Single Line Question Option : No Option Orientation : Vertical

As prescribed by the Constitution of India, the Council of States shall consist of:

a) _____ members to be nominated by the President; and

b) not more than _____representatives of the States and of the Union territories.

Options :

1. ✔ 12; 238

2. ✖ 15; 255

3. ✖ 12; 258

4. ✖ 15; 235

Question Number : 90 Question Id : 260269490 Display Question Number : Yes Single Line Question Option : No Option Orientation : Vertical

भारत के संविधान के अनुसार राज्य सभा में होंगे:

a) राष्ट्रपति द्वारा नामित _____ सदस्य; और

b) राज्यों और संघ शासित प्रदेशों के अधिकतम _____ प्रतिनिधि।

Options :

1. ✔ 12; 238

2. ✖ 15; 255

3. ✖ 12; 258

4. ✖ 15; 235

Question Number : 91 Question Id : 260269491 Display Question Number : Yes Single Line Question Option : No Option Orientation : Vertical

Who invented electricity?

Options :

1. ✖ Thomas Edison

2. ✖ Hiram Maxim

3. ✔ Benjamin Franklin

4. ✖ Antonio Meucci

Question Number : 91 Question Id : 260269491 Display Question Number : Yes Single Line Question Option : No Option Orientation : Vertical

विद्युत का आविष्कार किसने किया था?

Options :

1. ✖ थोमस एडिसन

2. ✖ हीराम मैक्सिम

3. ✔ बेंजामिन फ़्रैंकलिन

4. ✖ एंटोनियो मेउची

Question Number : 92 Question Id : 260269492 Display Question Number : Yes Single Line Question Option : No Option Orientation : Vertical

Which of the following actress in a leading role won the 89th Oscars 2017?

Options :

1. ✖ Natalie Portman

2. ✔ Emma Stone

3. ✖ Meryl Streep

4. ✖ Amy Adams

Question Number : 92 Question Id : 260269492 Display Question Number : Yes Single Line Question Option : No Option Orientation : Vertical

निम्नलिखित में से किस अभिनेत्री ने अग्रणी भूमिका के लिए 2017 का 89वाँ आस्कर जीता था?

Options :

1. ✖ नताली पोर्टमैन

2. ✔ एमा स्टोन

3. ✖ मेरिल स्ट्रीप

4. ✖ एमी ऐडम्स

Question Number : 93 Question Id : 260269493 Display Question Number : Yes Single Line Question Option : No Option Orientation : Vertical

In which sporting event did Kashyap Parupalli represent India in the London 2012 Olympic Games?

Options :

1. ✔ Badminton

2. ✖ Tennis

3. ✖ Boxing

4. ✖ Archery

Question Number : 93 Question Id : 260269493 Display Question Number : Yes Single Line Question Option : No Option Orientation : Vertical

लंदन में हुए वर्ष 2012 के ओलंपिक खेलों में निम्नलिखित में से किस खेल में कश्यप पारुपल्ली ने भारत का प्रतिनिधित्व किया था?

Options :

1. ✔ बैडमिंटन

2. ✖ टेनिस

3. ✖ मुक्केबाज़ी

4. ✖ तीरंदाज़ी

Question Number : 94 Question Id : 260269494 Display Question Number : Yes Single Line Question Option : No Option Orientation : Vertical

In 2017, which Indian city was added to UNESCO's World Heritage List?

Options :

1. ✔ Ahmadabad

2. ✖ Hyderabad

3. ✖ Jaipur

4. ✖ Bhubaneshwar

Question Number : 94 Question Id : 260269494 Display Question Number : Yes Single Line Question Option : No Option Orientation : Vertical

2017 में भारत के किस शहर को यूनेस्को की विश्व धरोहर सूची में शामिल किया गया था?

Options :

1. ✔ अहमदाबाद

2. ✖ हैदराबाद

3. ✖ जयपुर

4. ✖ भुवनेश्वर

Question Number : 95 Question Id : 260269495 Display Question Number : Yes Single Line Question Option : No Option Orientation : Vertical

From which of the following Indian states does the regional music of Rasiya Geet originate?

Options :

1. ✖ Bihar

2. ✔ Uttar Pradesh

3. ✖ Madhya Pradesh

4. ✖ Haryana

Question Number : 95 Question Id : 260269495 Display Question Number : Yes Single Line Question Option : No Option Orientation : Vertical

रसिया गीत नामक क्षेत्रीय संगीत का उद्गम निम्नलिखित में से किस भारतीय राज्य में हुआ?

Options :

1. ✖ बिहार

2. ✔ उत्तर प्रदेश

3. ✖ मध्य प्रदेश

4. ✖ हरियाणा

Question Number : 96 Question Id : 260269496 Display Question Number : Yes Single Line Question Option : No Option Orientation : Vertical

If the word TRIBAL is coded as VUMGGS, then how will the word TRAIN will be coded?

Options :

1. ✔ VUENT

2. ✖ VUNET

3. ✖ VUTEN

4. ✖ VUETN

Question Number : 96 Question Id : 260269496 Display Question Number : Yes Single Line Question Option : No Option Orientation : Vertical

यदि शब्द TRIBAL को VUMGGS के रूप में कोड किया जाता है तो शब्द TRAIN का कोड क्या होगा?

Options :

1. ✔ VUENT

2. ✖ VUNET

3. ✖ VUTEN

4. ✖ VUETN

Question Number : 97 Question Id : 260269497 Display Question Number : Yes Single Line Question Option : No Option Orientation : Vertical

complete the analogy:

$\frac{5}{2}$: 29 : : $\frac{7}{3}$: _____

Options :

1. ✖ 49

2. ✔ 58

3. ✖ 59

4. ✖ 50

Question Number : 97 Question Id : 260269497 Display Question Number : Yes Single Line Question Option : No Option Orientation : Vertical

सादृष्य को पूरा करें।

$\frac{5}{2}$: 29 :: $\frac{7}{3}$: _____

Options :

1. ✖ 49

2. ✔ 58

3. ✖ 59

4. ✖ 50

Question Number : 98 Question Id : 260269498 Display Question Number : Yes Single Line Question Option : No Option Orientation : Vertical

Select the set of letters that completes the first word and begins the second word.

PAR(---) TEN

Options :

1. ✖ RET

2. ✖ RAT

3. ✖ KED

4. ✔ ROT

Question Number : 98 Question Id : 260269498 Display Question Number : Yes Single Line Question Option : No Option Orientation : Vertical

अक्षरों के उस सेट का चयन करें जो पहले शब्द को पूरा करता हो और दूसरे शब्द का आरम्भ करता हो।

PAR (---) TEN

Options :

1. ✖ RET

2. ✖ RAT

3. ✖ KED

4. ✔ ROT

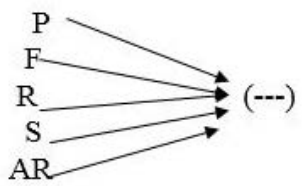

Question Number : 99 Question Id : 260269499 Display Question Number : Yes Single Line Question Option : No Option Orientation : Vertical

Select the set of letters that, when added as suffix to the letter/set of letters from the image, forms a meaningful English word.

Options :

1. ✖ ITE

2. ✖ IET

3. ✔ OUND

4. ✖ UND

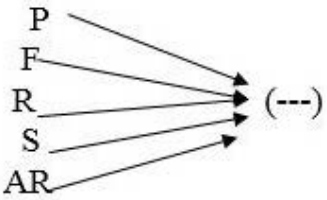

Question Number : 99 Question Id : 260269499 Display Question Number : Yes Single Line Question Option : No Option Orientation : Vertical

अक्षरों के उस सेट का चयन करें जिसे प्रत्यय के रूप में जोड़े जाने पर चित्र का हर अक्षर/अक्षर-युग्म एक अर्थपूर्ण अंग्रेज़ी शब्द बनाए।

Options :

1. ✖ ITE

2. ✖ IET

3. ✔ OUND

4. ✖ UND

Question Number : 100 Question Id : 260269500 Display Question Number : Yes Single Line Question Option : No Option Orientation : Vertical

Select the number that would complete the series given below.

2, 5, 11, 23, 47, ___

Options :

1. ✖ 60

2. ✖ 90

3. ✖ 94

4. ✔ 95

Question Number : 100 Question Id : 260269500 Display Question Number : Yes Single Line Question Option : No Option Orientation : Vertical

उस संख्या का चयन करें जो नीचे दी गई श्रृंखला को पूर्ण करे।

2, 5, 11, 23, 47, _____

Options :

1. ✖ 60

2. ✖ 90

3. ✖ 94

4. ✔ 95